Парни и непарни броеви

Обој половина од предметите и одговори.

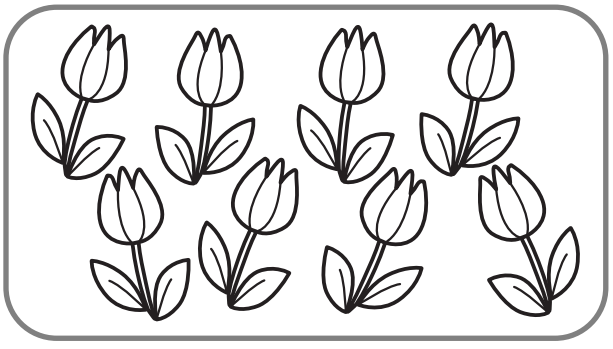

Половина од 8 е .....

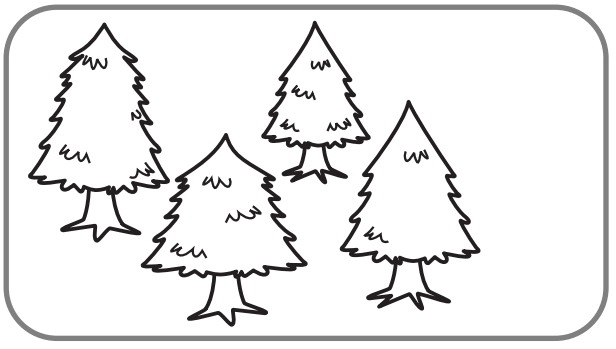

Половина од 4 е .....

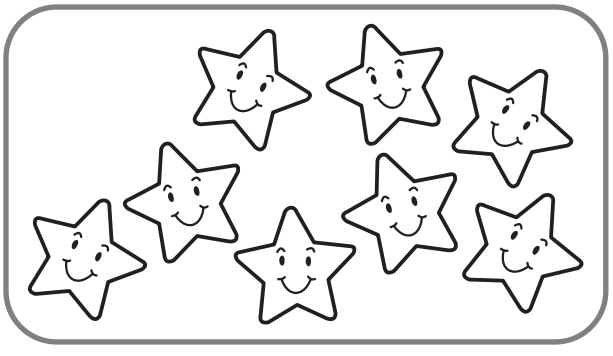

Половина од ..... е .....

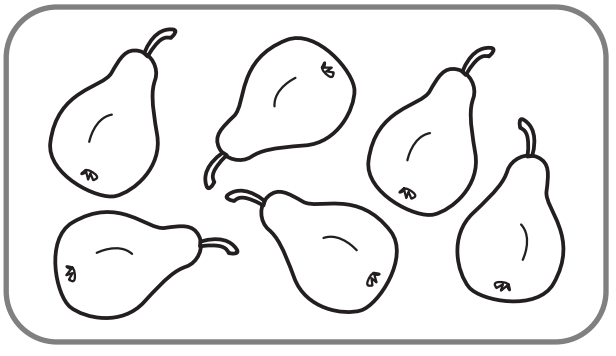

Половина од 6 е .....

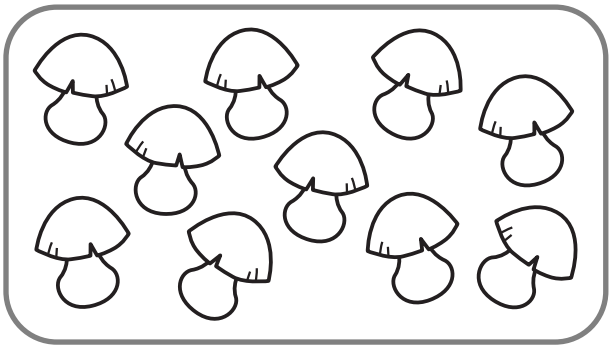

Половина од ..... е .....

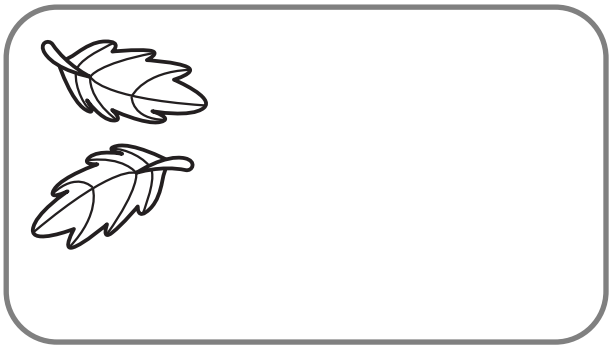

Половина од ..... е .....

Напиши ги парните броеви до 20 .

2, 4 .....

Напиши ги непарните броеви до 20 .

1, 3 .....

Цел: Препознава парни и непарни броеви.