Половина од парен број предмети

1 Заокружи половина од дадените предмети, потоа изброј колку си заокружил/а и запиши во квадратчето.

а

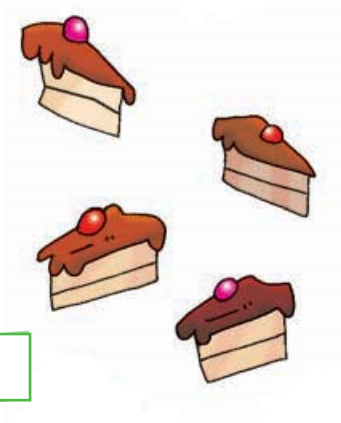

б

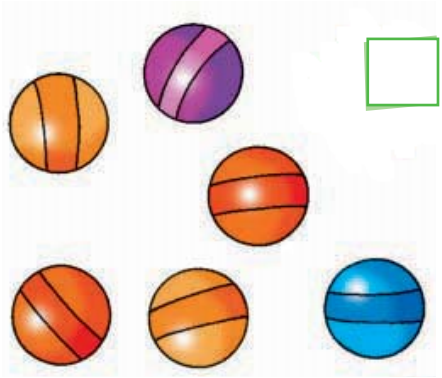

в

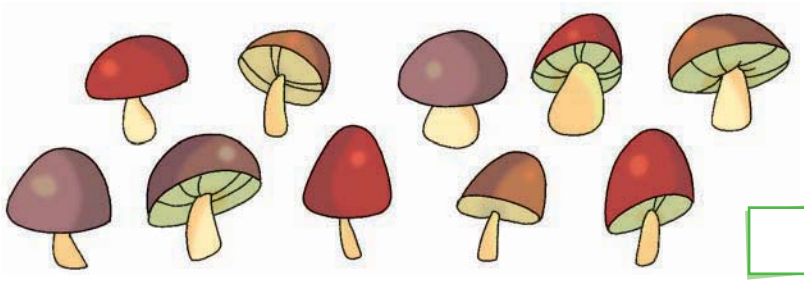

г

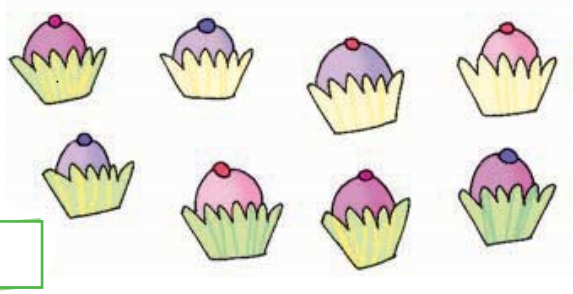

д

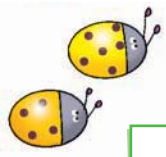

ѓ

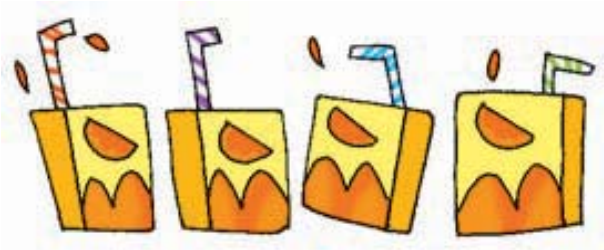